Mathématiques

Prénom : .....

Date : .....

FRACTIONS : DEMI ET QUART

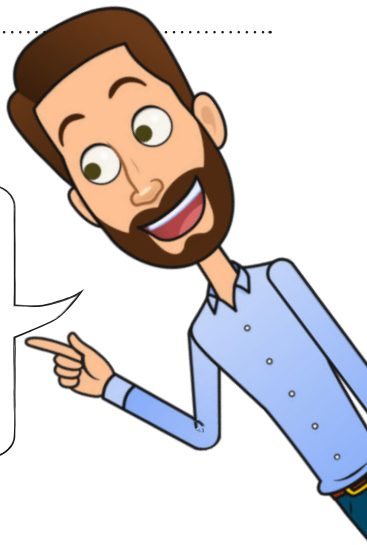

Voici les objectifs des exercices :

- ✓ Comprendre ce qu'est une fraction.
- ✓ Reconnaître un demi et un quart.

1 Entoure les figures où exactement un **demi** est colorié.

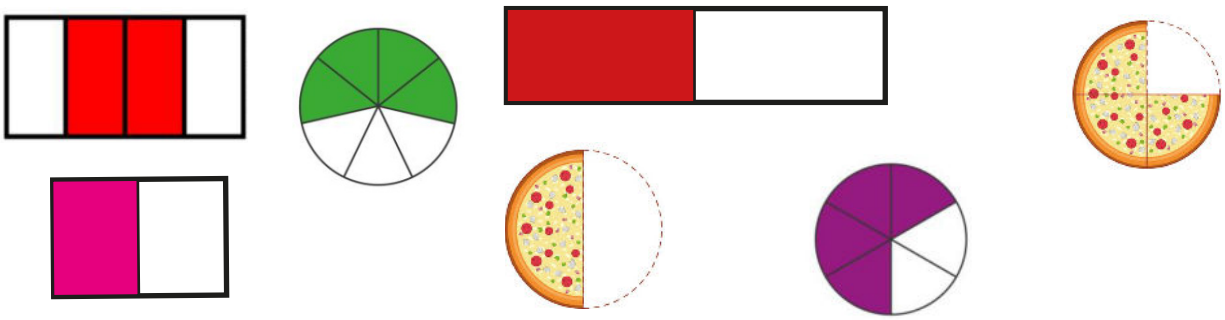

2 Entoure les figures où exactement un **quart** est colorié.

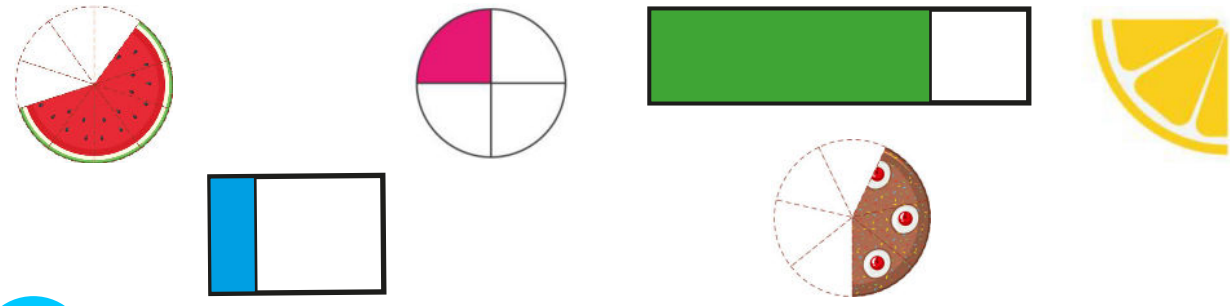

3 Colorie la moitié de chaque figure.

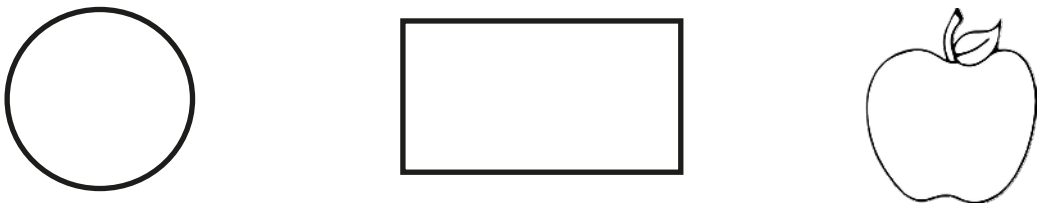

4 Colorie un quart de chaque figure.

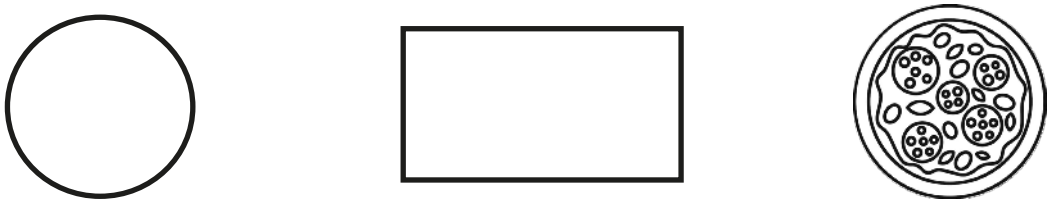